PrintyKit

în limita a 5

Câte pătrate sunt?

Caută pătratele în fiecare rând. Numără-le și încercuiește numărul.

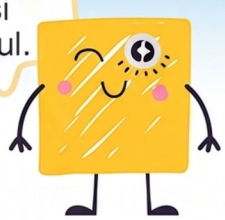

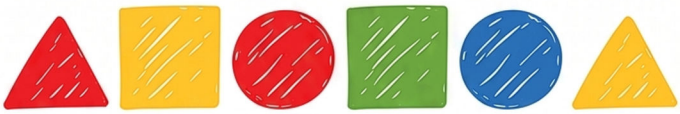

1 2 3 4 5

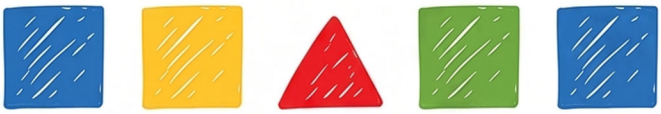

1 2 3 4 5

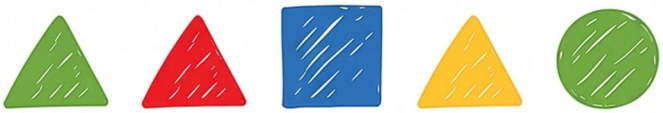

1 2 3 4 5

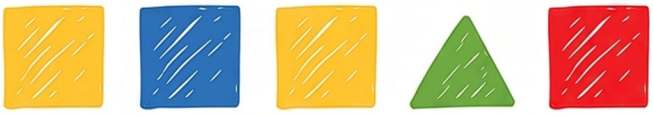

1 2 3 4 5

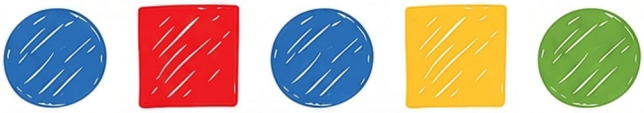

1 2 3 4 5

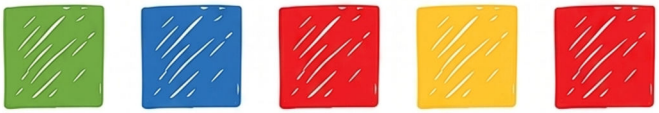

1 2 3 4 5

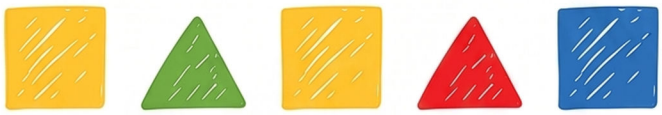

1 2 3 4 5

Copyright © printykit.ro